الاسم:_____ التاريخ:_____

أوراق عمل للصف الأول

في معرفة الأعداد حتى 10

1)

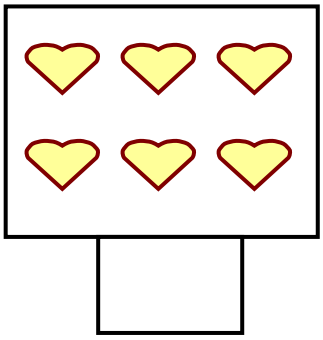

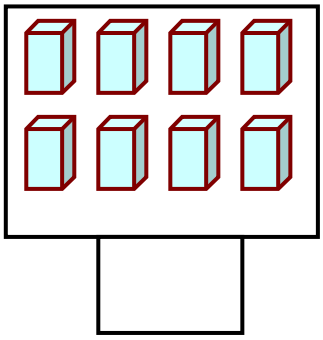

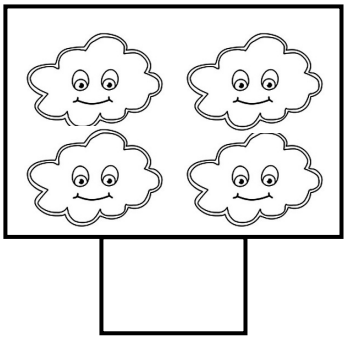

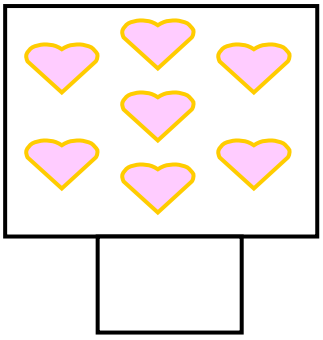

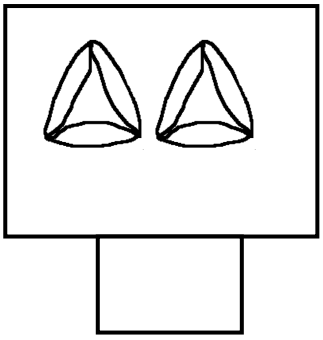

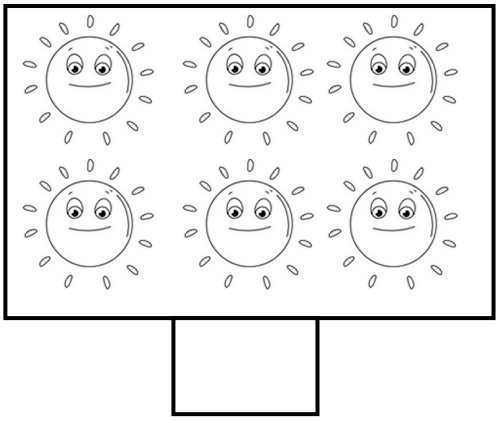

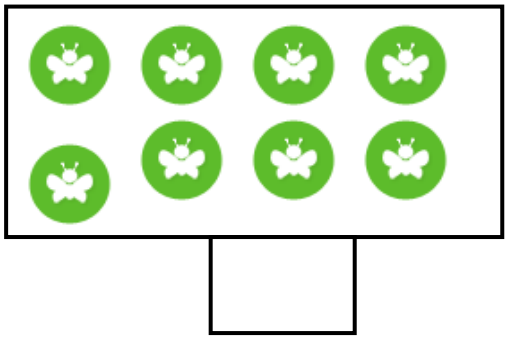

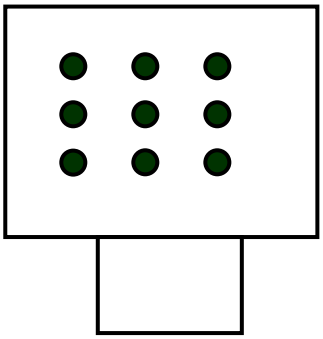

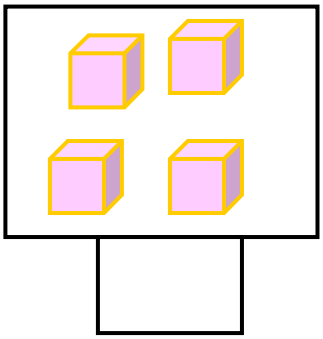

أكتب **العدد الملائم** لكل كميّة:-

2) ضع **دائرة** حول العدد الملائم للكميّة:-

3، 4، 5 ، 6	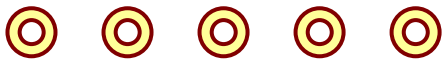
1، 4 ، 6 ، 2	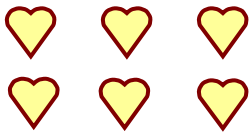
7 ، 5، 3، 2	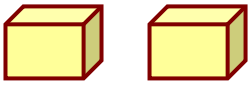
6، 5، 1، 4	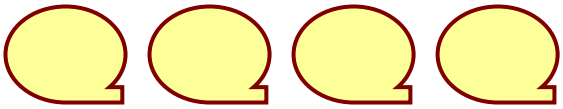
1، 6، 2، 7، 8	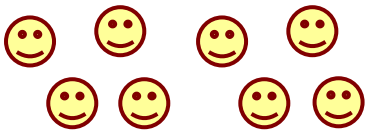

3) **أكمل الرسم** حسب العدد المطلوب:-

7	□ □
8	□ □ □
9	□ □ □ □

4) أ- أضف **3 أشكال** في كل مجموعة، ثم أكتب عدد الأشكال الكلي في المربع:-

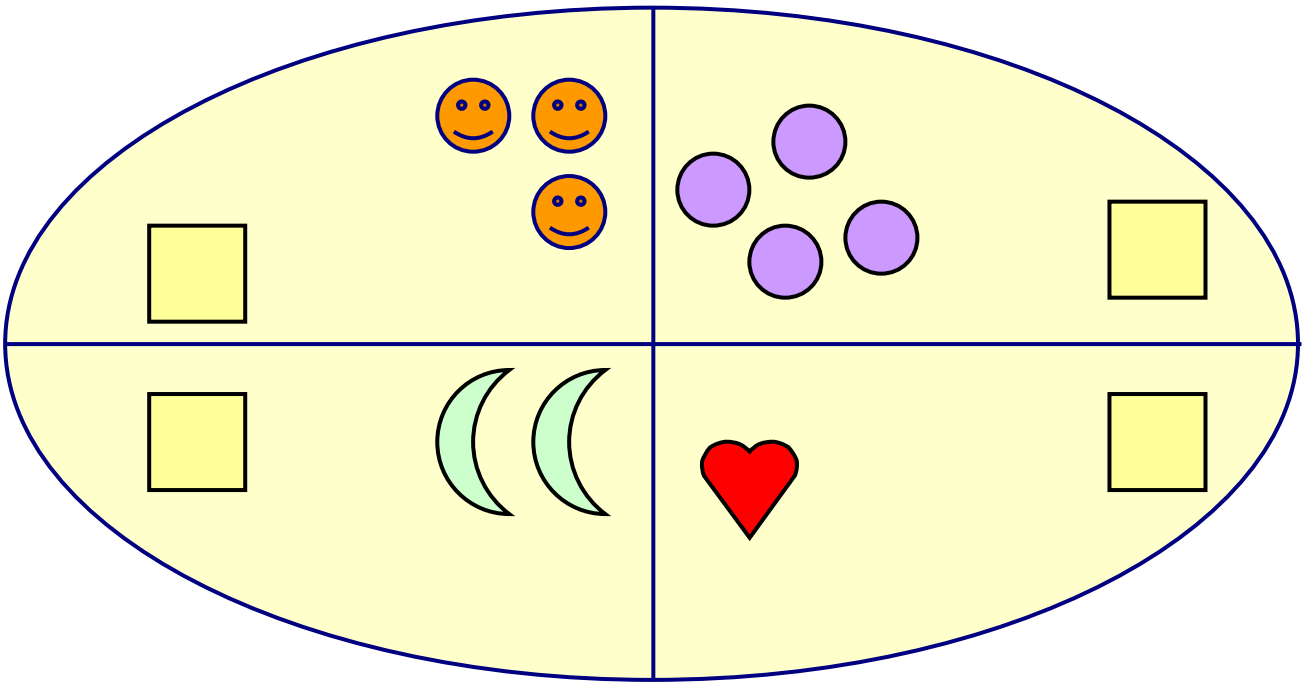

ب- أضف **4 أشكال** في كل مجموعة، ثم أكتب عدد الأشكال الكلي في المربع:-

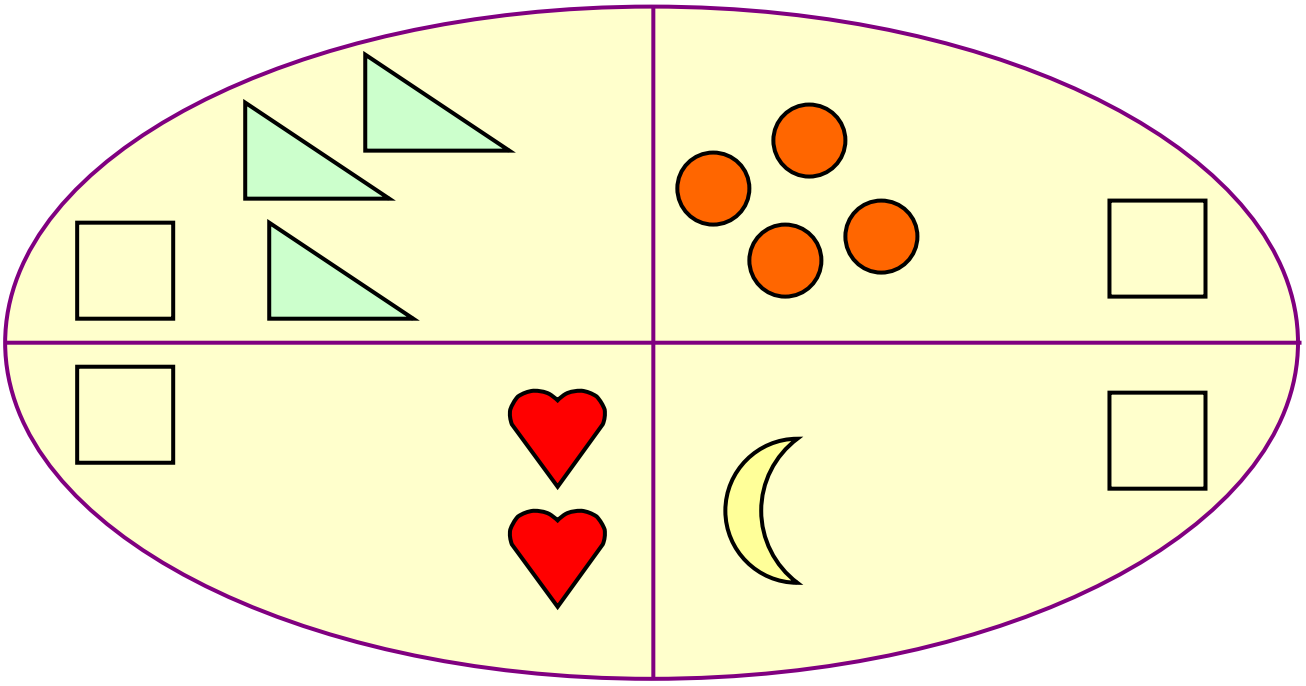

5) أكمل بالرسم وجد **المضاف الناقص**:-

2 و ☐ = 5	○ ○ ☐
3 و ☐ = 4	○ ○ ○ ☐
☐ و 5 = 7	☐ ○ ○ ○ ○ ○
4 و ☐ = 7	○ ○ ○ ○ ☐
2 و ☐ = 6	○ ○ ☐
☐ و 2 = 6	☐ ○ ○
1 و ☐ = 7	○ ☐
2 و ☐ = 8	○ ○ ☐
☐ و 5 = 10	☐ ○ ○ ○ ○ ○