ورقة عمل للصف الخامس في المحيط والمساحة

1)

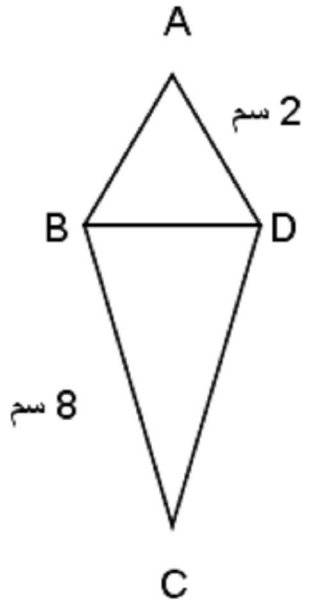

أمامك دالتون، أكمل الناقص حسب **صفات الدالتون**:-

AB = _____

DC = _____

---

2)

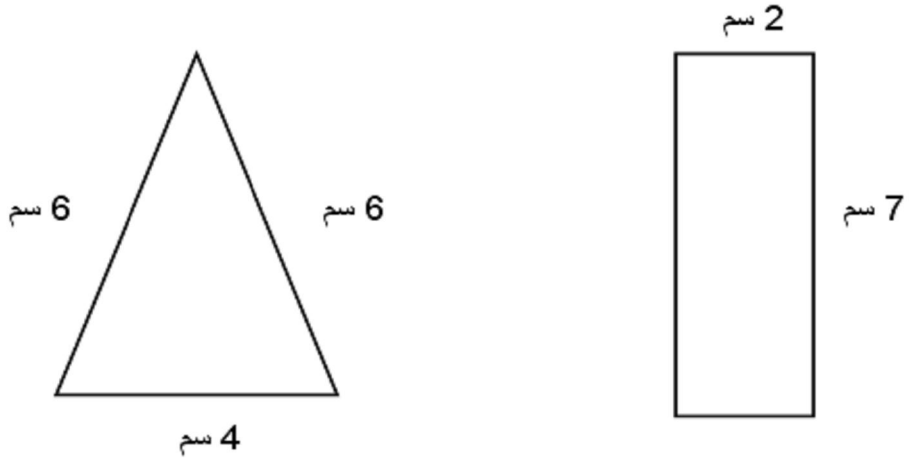

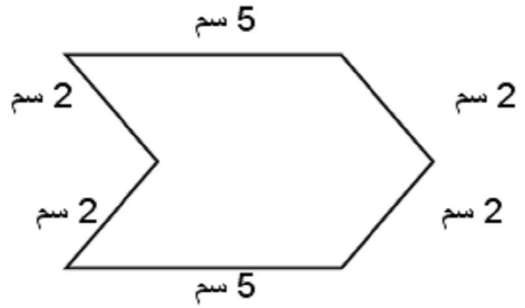

لأيّ من الأشكال الآتية **محيط أكبر** من 18 سم:-

3)

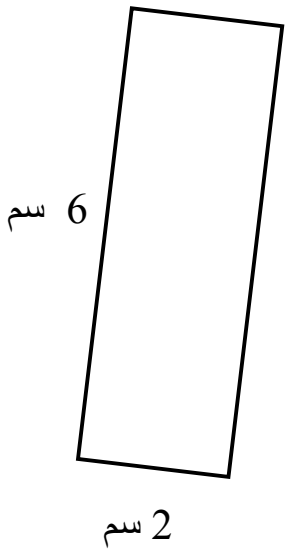

جد **<u>محيط ومساحة</u>** كل مستطيل مما يلي:-

المحيط: _____ **سم**

المساحة: _____ **سم مربع**

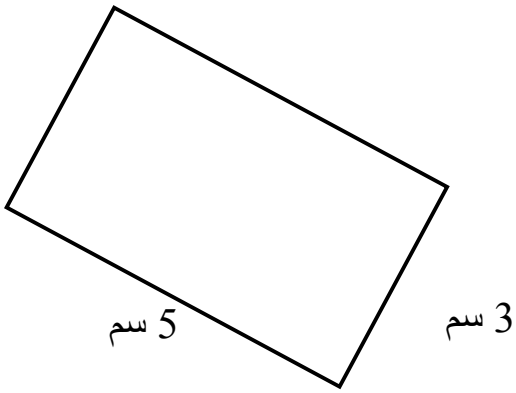

المحيط: _____ **سم**

المساحة: _____ **سم مربع**

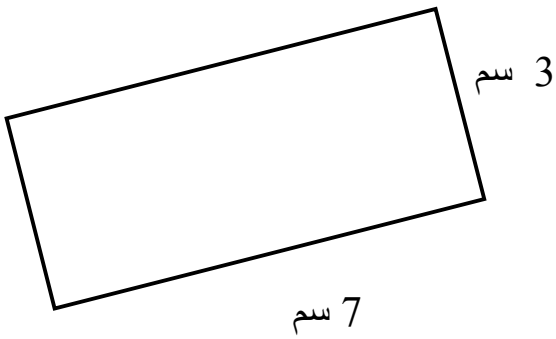

المحيط: _____ **سم**

المساحة: _____ **سم مربع**

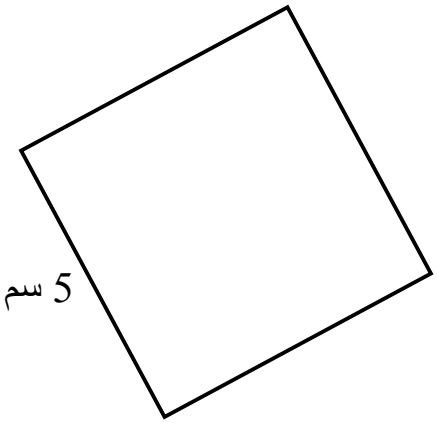

المحيط: _____ **سم**

المساحة: _____ **سم مربع**

4) أكمل القياسات الناقصة:-

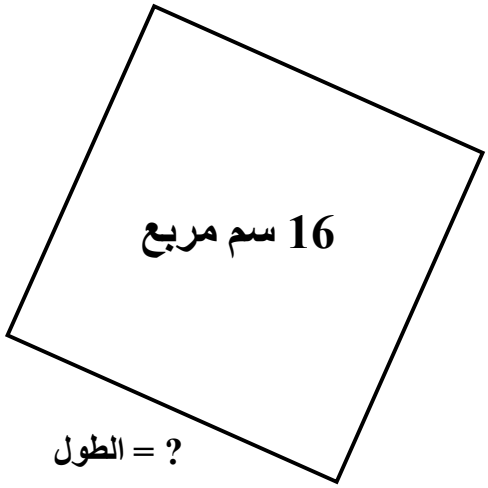

المحيط: _____ سم

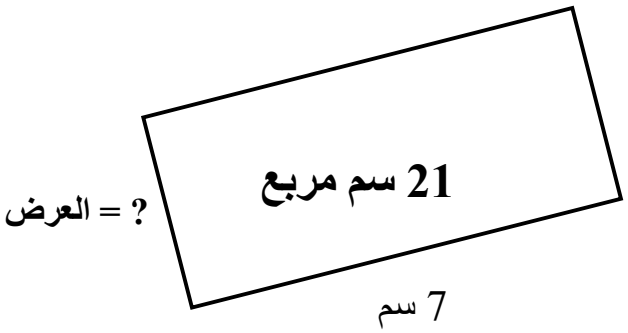

المحيط: _____ سم

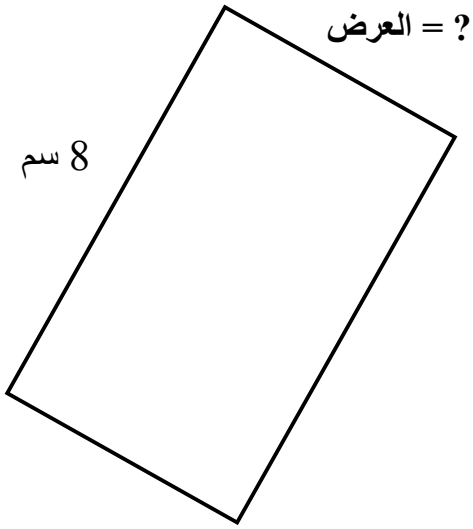

المحيط: 26 سم

المساحة: _____ سم مربع

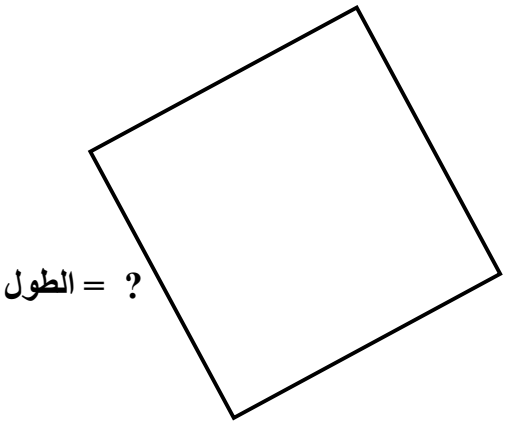

المحيط: 20 سم

المساحة: _____ سم مربع

5) احسب **محيط ومساحة** كل شكل من الأشكال الآتية:-

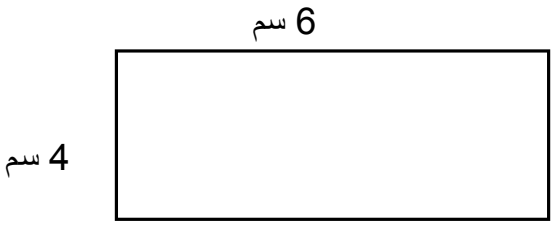

أ-

المحيط: _____ **سم**

المساحة: _____ **سم مربع**

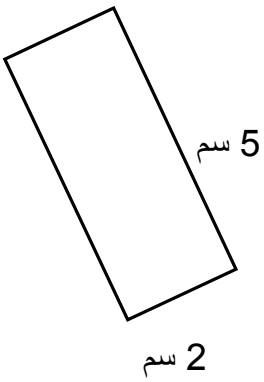

ب-

المحيط: _____ **سم**

المساحة: _____ **سم مربع**

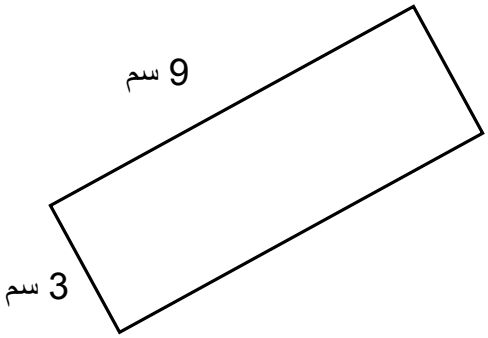

جـ-

المحيط: _____ **سم**

المساحة: _____ **سم مربع**

10) احسب المساحة الملونة في كل من التمارين الآتية:- (بيّن طريقة حلك)

أ-

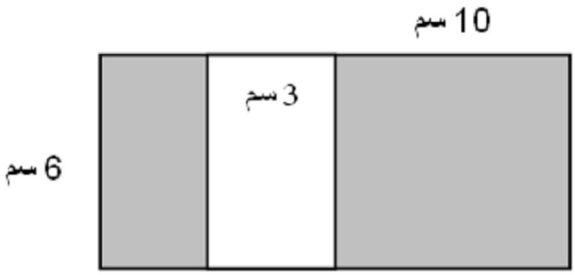

ب-

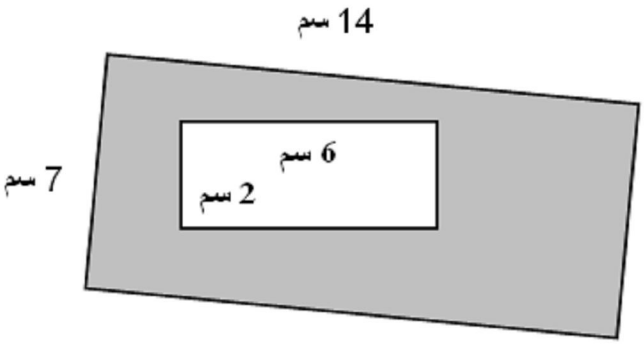

عملا ممتعا اتمناه لك