الاسم:------- **التاريخ:---------**

اختبار هندسة للصف الأول

1)

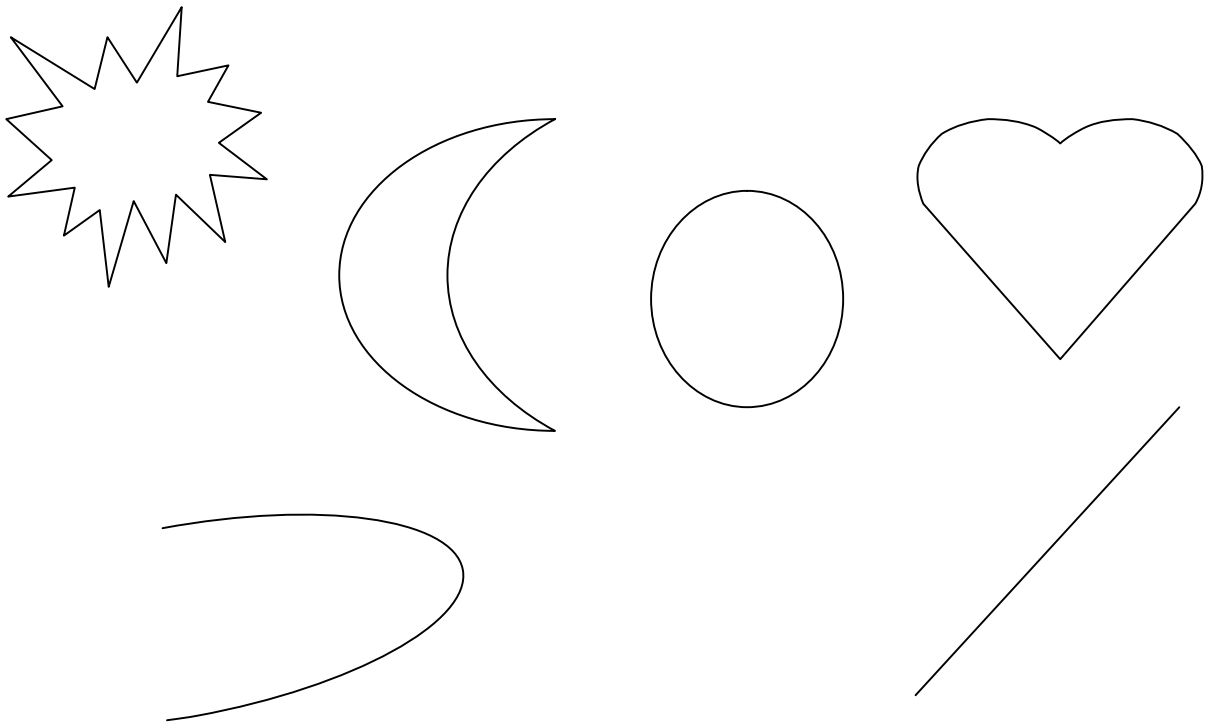

حوّط **الخطوط المنحنية المغلقة** باللون الأزرق :-

2)

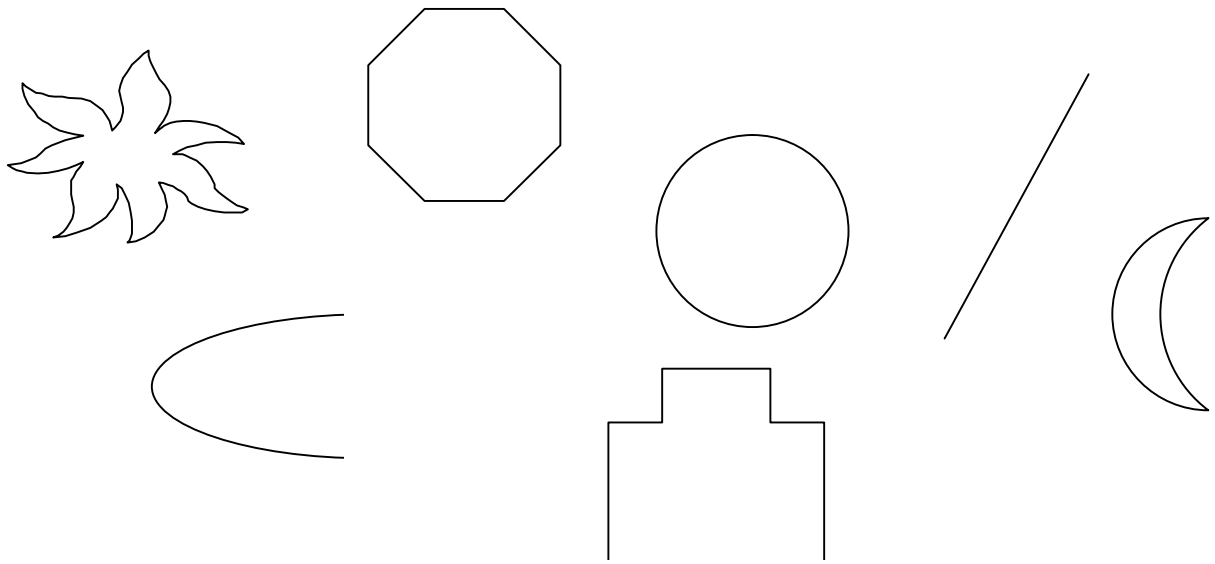

حوّط **الخطوط المنحنية المفتوحة** باللون الأخضر :-

3) أرسم خط منكسر مفتوح :-

4) أرسم خط منكسر مغلق :-

5)

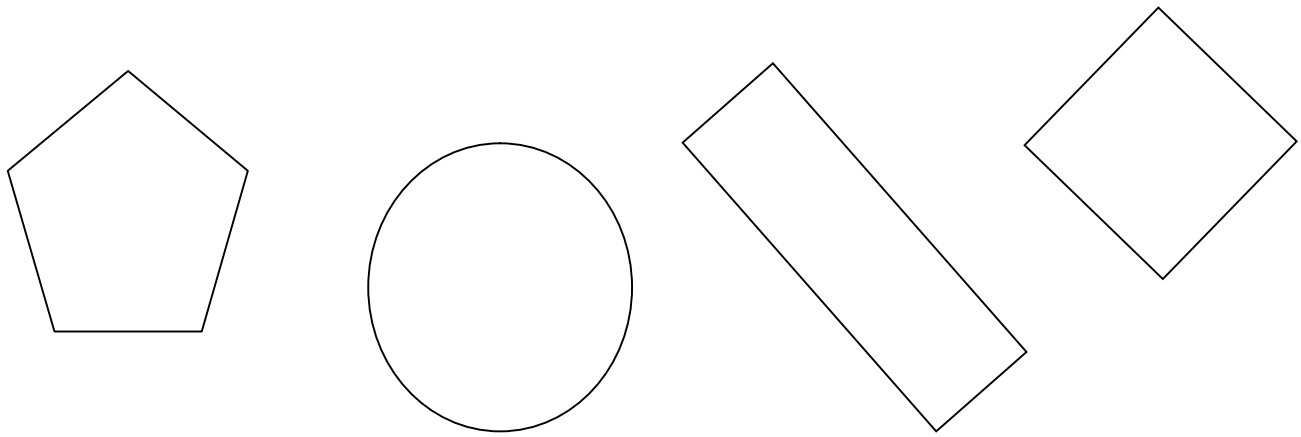

مدّ خطًا من الشكل إلى الاسم **الملائم**:-

مربع **دائرة** **شكل خماسي** **مستطيل**

6)

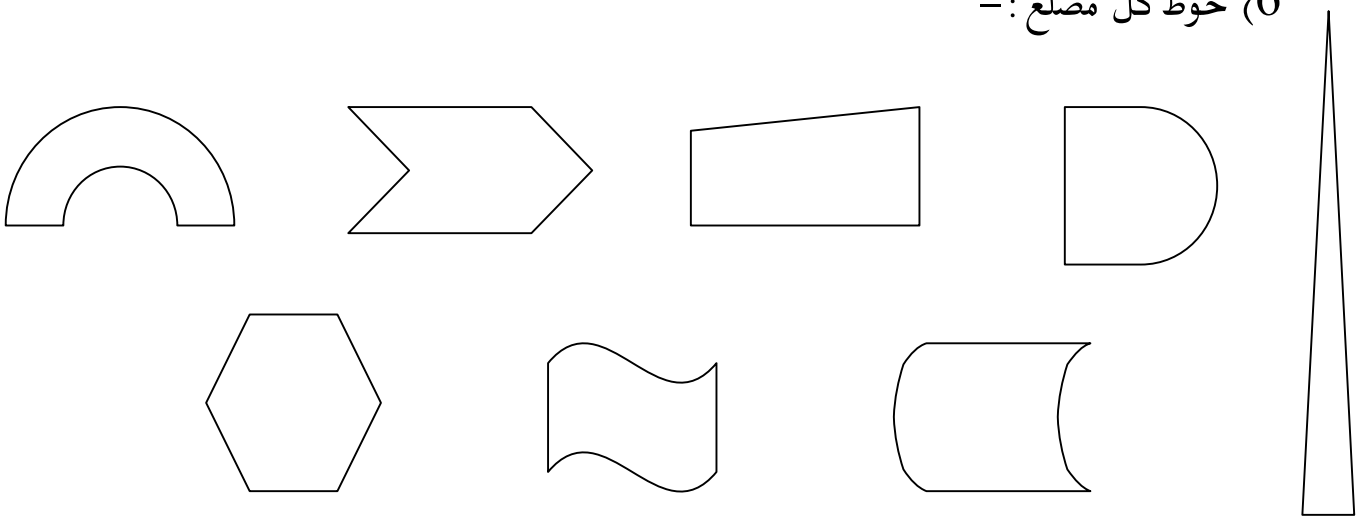

حوّط كلّ مضلّع :-

7) أكمل الجدول الآتي :-

	اسم المضلع	سجّل عدد الرؤوس	سجّل عدد الأضلاع

8)

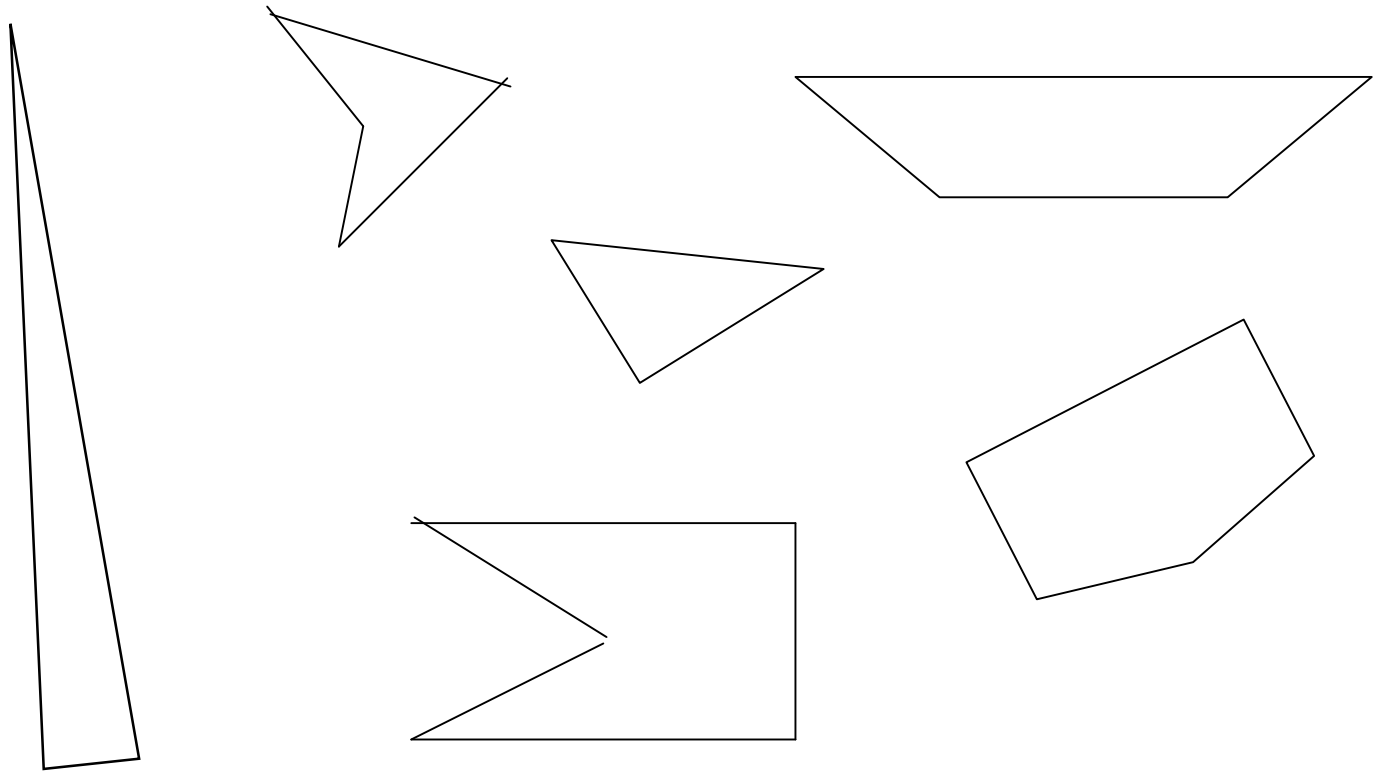

صل كلّ شكل بالعائلة الملائمة له :-

الأشكال الخماسية	**المثلثات**	**الأشكال الرباعية**